Proračun vodostaja u otvorenom spremniku u ovisnosti o vremenu i dužini preljevnog praga

Budimir, Melanie

Undergraduate thesis / Završni rad

2022

Degree Grantor / Ustanova koja je dodijelila akademski / stručni stupanj:
University of Split, Faculty of Civil Engineering, Architecture and Geodesy / Sveučilište u Splitu, Fakultet građevinarstva, arhitekture i geodezije

Permanent link / Trajna poveznica: https://urn.nsk.hr/urn:nbn:hr:123:914805

Rights / Prava: In copyright / Zaštićeno autorskim pravom.

Download date / Datum preuzimanja: **2024-12-26**

Repository / Repozitorij:

FCEAG Repository - Repository of the Faculty of Civil Engineering, Architecture and Geodesy, University of Split

SVEUČILIŠTE U SPLITU
FAKULTET GRAĐEVINARSTVA, ARHITEKTURE I GEODEZIJE

ZAVRŠNI RAD

Melanie Budimir

Split, 2022.

SVEUČILIŠTE U SPLITU
FAKULTET GRAĐEVINARSTVA, ARHITEKTURE I GEODEZIJE

Proračun razine vodostaja u otvorenom spremniku u ovisnosti o vremenu i dužini preljevnog praga

Završni rad

Split, veljača 2022. godine

Sažetak:

Izvršeni su proračuni za promjenjiv vodostaj u vodospremniku, te preljev viška vode iz spremnika čija površina ovisi o vodostaju. Voda istječe kroz dvije kratke odvodne cijevi, a ostatak se prelijeva preko preljevnog praga. Proračun je izvršen numeričkom integracijom mješovitim postupkom.

Ključne riječi:

Preljev, preljevni prag, protok, mješoviti postupak, otvoreni spremnik, numerička integracija

Calculation of water level in open tank in dependency of time and overflow threshold length

Abstract:

Calculations were made for the variable water level in the tank and the overflow of excess water from the tank whose surface depends on the water level. Water flows out through two drain pipes and the rest is poured over the overflow threshold. The calculation is performed by numerical integration by mixed procedure.

Keywords:

Overflow, overflow threshold, flow, mixed procedure, open water tank, numerical integration

SVEUČILIŠTE U SPLITU

FAKULTET GRAĐEVINARSTVA, ARHITEKTURE I GEODEZIJE

Split, Matice hrvatske 15

STUDIJ: PREDDIPLOMSKI STRUČNI STUDIJ GRAĐEVINARSTVA

KANDIDAT: Melanie Budimir

KATEDRA: Katedra za hidromehaniku i hidrauliku

PREDMET: Osnove vodogradnje

ZADATAK ZA ZAVRŠNI RAD

Tema: Proračun razine vodostaja u otvorenom spremniku u ovisnosti o vremenu i dužini preljevnog praga

Opis zadatka: Zadan je otvoreni spremnik čija je površina promjenjiva ovisno o vodostaju u njemu. U spremnik se ulijeva protok vode koji je funkcija vremena. Iz spremnika voda istječe slobodno u atmosferu kroz dvije kratke cijevi. Na spremniku, na koti zp postoji preljev dužine B. Studentica će postaviti sve potrebne jednadžbe koje opisuju zadani problem. Zadatak će riješiti numeričkom integracijom mješovitim postupkom za tri varijante dužine preljeva.

U Splitu, rujan 2021.

Voditelj Završnog rada: Doc. dr. sc. Davor Bojanić, dipl.ing.građ.

Sadržaj

1. ZADATAK ZA ZAVRŠNI RAD 6
1.1. Uvod 8
1.2. Geometrijske i hidrauličke karakteristike 9
2. PRORAČUN 10
2.1. Postupak proračuna 10
2.2. Rezultati proračuna vodostaja u vodospremi 14
3. GRAFIČKI PRIKAZ REZULTATA 15
4. ZAKLJUČAK 18
5. LITERATURA 19

1.

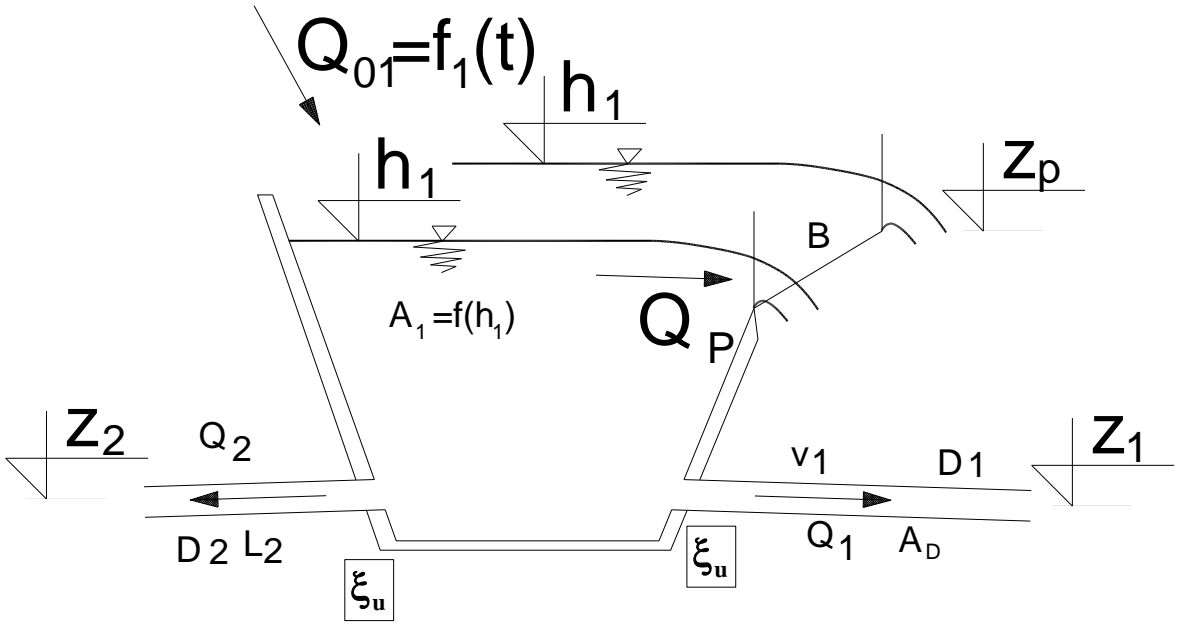

ZADATAK ZA ZAVRŠNI RAD

PREDMET: OSNOVE VODOGRADNJE

STUDENTICA: MELANIE BUDIMIR

Zadan je otvoreni spremnik čija je površina promjenjiva ovisno o vodostaju u njemu. U spremnik se ulijeva protok vode koji je funkcija vremena. Iz spremnika voda istječe slobodno u atmosferu kroz dvije kratke cijevi. Na spremniku, na koti z_p postoji preljev dužine B.

Studentica će postaviti sve potrebne jednadžbe koje opisuju zadani problem. Zadatak će riješiti numeričkom integracijom mješovitim postupkom.

Zadatak treba riješiti za 3 varijante dužine preljeva.

Za rješavanje koristiti tablični kalkulator (EXCELL). Rezultate prikazati grafički i tablično.

Slika 1. Vodospremnik s preljevom i dvije ispusne cijevi

Zadano je:

Površina vodospremnika u funkciji nadmorske visine:

h1 (m n.m.)	A1 (m^2)
90	200
100	350
105	430
110	700

Dotok u vodospremnik:

t (s)	Q_{01} (m^3/s)
0,00	2,00
200,00	3,00
300,00	8,00
500,00	7,00
900,00	4,00
1200,00	2,00
10000,00	2,00

D_{c1}=0.8 (m)

L_{c1}=100.0 (m)

z_1=92.00 (m n.m.)

D_{c2}=0.6 (m)

L_{c2}=70.0 (m)

z_2=94.00 (m n.m.)

$\varepsilon = 0.001\ (m)$

$\nu = 0.00000131\ (m/s^2)$

$\xi_u = 0.5$

B_1=2.2 (m); B_2=3.0 (m); B_3=4.5 (m)

$z_p = 100.00\ (m\,n.m.)$,

m=0,4

Početna razina vode u spremniku je 99.50 (m n.m.).

Split, 15. lipnja 2021.

Doc. dr. sc. Davor Bojanić, dipl.ing.građ.

TEHNIČKI OPIS

1.1. Uvod

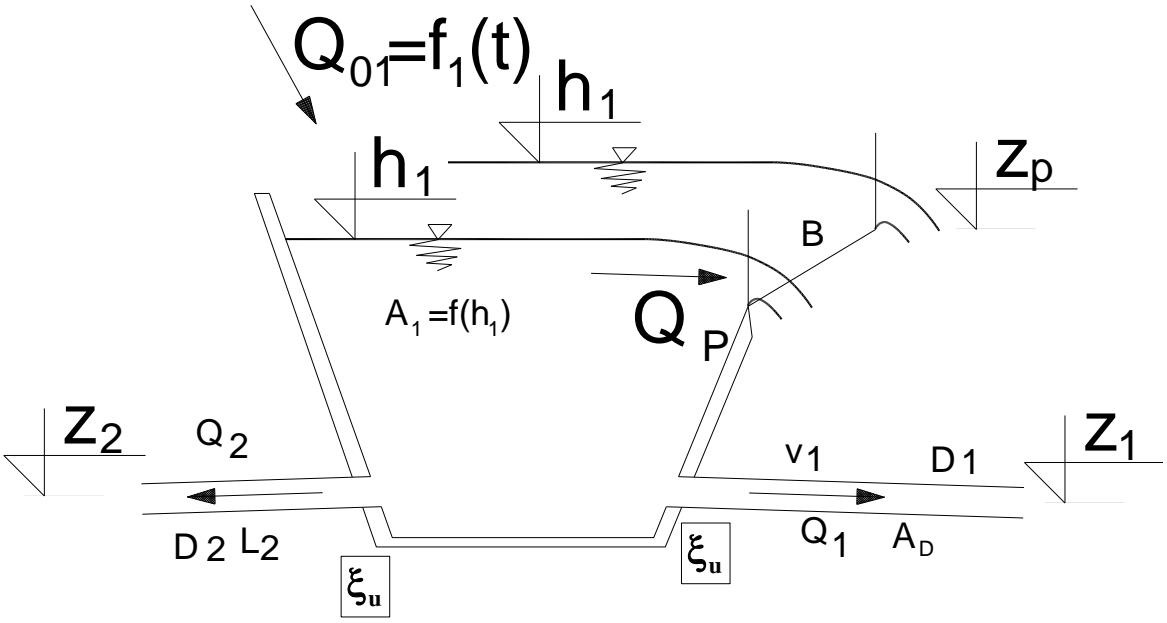

Projektnim zadatkom zadan je otvoreni spremnik čija je površina promjenjiva ovisno o vodostaju. Iz spremnika voda istječe slobodno u atmosferu kroz dvije kratke cijevi, a ostatak vode se počinje prelijevati kada razina vode u vodostaju prijeđe visinu krune preljevnog praga. Na temelju zadanih podataka istražen je utjecaj širine preljevnog praga na rezultate istjecanja i prelijevanja.

Zadano je:

- Površina vodospremnika u funkciji nadmorske visine
- Dotok u funkciji vremena
- Početna razina vode u vodospremniku
- Visina preljevnog praga

Slika 1. Vodospremnik s preljevom i ispusnim cijevima

1.2. Geometrijske i hidrauličke karakteristike

Zadani sustav sastoji se od otvorenog spremnika s dotokom promjenjivim u vremenu, a na boku, pri dnu spremnika nalaze se dvije kratke cijevi kroz koje istječe voda slobodno u atmosferu. Površina vodospremnika se mijenja u funkciji nadmorske visine. Na nadmorskoj visini h=90.0 (m n.m.) površina vodospremnika iznosi A=200 (m^2), za h=100.0 (m n.m.) površina iznosi A=350 (m^2), za h=105.0 (m n.m.) površina iznosi A=430 (m^2) i za h=110.0 (m n.m.) površina vodospremnika iznosi A=700 (m^2). Kruna preljevnog praga nalazi se na koti Zp=100.00 (m n.m.).

Cijevi kroz koje istječe voda nalaze se na kotama Z_1= 92.00 (m n.m.). Duljina cijevi iznosi L_1=100 (m), a promjer cijevi jednak je D_1=0.8 (m), Z_2=94.00 (m. n. m.), a duljina i promjer pripadajuće cijevi iznose L_2=70.00 (m. n. m.), D_2=0.6 (m).

Za koeficijent lokalnog gubitka energije na ulazu uzeta je vrijednost ξu=0.5. Zadatkom je zadana apsolutna pogonska hidraulička hrapavost u iznosu od ε=0.001 (m), pomoću koje se izračunavaju linijski gubitci energije. Također je zadana vrijednosti i kinematičkog koeficijenta viskoznosti tekućine

ν = 0.00000131 (m/s^2).

2. PRORAČUN

2.1. Postupak proračuna

Početna razina vode u vodospremniku je 99.50 (m n.m.).

1. Jednadžba kontinuiteta za vodospremnik je:

$$A_1 \cdot \frac{dh}{dt} = Q_{01} - Q_p - Q_1 - Q_2 \qquad (1)$$

Nakon separacije varijabli dobijemo:

$$A(h).\, dh = (Q_{01} - Q_p - Q_1 - Q_2\ ) \,.\, dt \qquad (2)$$

$$dh = \frac{Q01 - Qp - Q1 - Q2}{A(h)} \,.\, dt \qquad (3)$$

$$\int_{h1}^{h2} dh = \int_{t1}^{t2} \frac{Q01 - Qp - Q1 - Q2}{A(h)} dt \qquad (4)$$

Numerička integracija mješovitim postupkom daje:

$$h^{k+1} = h^k + \frac{Q_0^k - Q_p^k - Q_1^k - Q_2^k}{A^k} \cdot (1 - \vartheta) \cdot \Delta t + \frac{Q_0^{k+1} - Q_p^{k+1} - Q_1^{k+1} - Q_2^{k+1}}{A^{k+1}} \cdot \vartheta \cdot \Delta t \qquad (5)$$

Pri čemu je A površina spremnika, Q_0 je dotok. Q_{01} je protok kroz odvodnu cijev br. 1, Q_{02} protok kroz odvodnu cijev br. 2, a Q_p predstavlja protok preko preljevnog praga.

h je oznaka za vodostaj u vodospremniku dok se oznake h^k, $Q_0^{k,}$, Q_1^k, Q_2^k, Q_p^k i A^k odnose na vrijednosti na početku vremenskog intervala, a oznake h^{k+1}, $Q_0^{k,+1}$, Q_1^{k+1}, Q_2^{k+1}, Q_p^{k+1} i A^{k+1} predstavljaju vrijednosti na kraju vremenskog intervala.

Vodostaj na kraju intervala odredit će se iz izraza (5).

2. Preljevni protok računa se prema sljedećem izrazu:

$$\text{ako je } h > z_p,\ Q_p = m \cdot B \cdot \sqrt{2g} \cdot (h - z_p)^{3/2} \qquad (6)$$

ako je $h = z_p$, $Q_p = 0{,}00$ (7)

ako je $h < z_p$, $Q_p = 0{,}00$ (8)

Iz uvjeta se zaključuje da, ako je vodostaj u spremniku veći od kote kune preljevnog praga, onda se preljevni protok računa prema izrazu iz formule (6), a ako je vodostaj u spremniku jednak ili manji od kote preljevnog praga, onda je preljevni protok jednak nuli što se vidi iz (7) i (8).

3. Protok kroz cijevi se računa prema formuli:

$$Q = \frac{1}{\sqrt{\xi_u + \lambda \cdot \frac{L_1}{D_1} + \alpha}} \sqrt{2g \cdot (h - z)} \cdot D_1^2 \cdot \frac{\pi}{4} \qquad (9)$$

Ako je h=z , onda je protok Q=0,0 (10)

Traži se h^{k+1} koji predstavlja vodostaj na kraju vremenskog koraka.

Primjenjuje se Newtonova metoda za rješavanje nelinearnih jednadžbi.

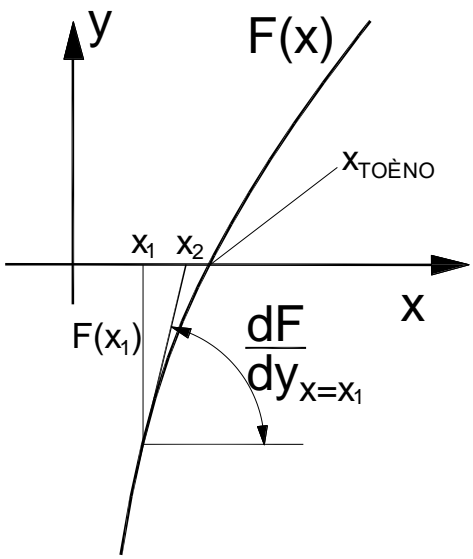

Slika 2. Realizacija Newtonove metode

Na slici br. 2, dato je kratko objašnjenje Newtonove metode kojom se rješavaju nelinearne jednadžbe s jednom nepoznanicom.

Neka je zadana funkcija F(x). Traži se onaj x ($x_{točno}$) za kojeg vrijedi da je F(x)=0.0. Postupak je takav da se odabere vrijednost x_1 te se za tu vrijednost izračuna vrijednost funkcije u toj točki $F(x_1)$ te vrijednost derivacije u toj točki.
Novu vrijednost za x, tj. x_2 koja će biti bliže točnom rješenju dobit će se iz izraza koji slijedi:

$$(x_2 - x_1) \cdot \frac{dF}{dy}_{x=x_1} = -F(x_1) \quad (11)$$

Iz izraza (11), slijedi:

$$x_2 = x_1 - \frac{F(x_1)}{\frac{dF}{dy}_{x=x_1}} \qquad (12)$$

Time je određen postupak kojm se postupno približavamo točnom rješenju.
Dalje, formira se funkcija F. Vodostaj h^{k+1} predstavlja nezavisnu varijablu koju treba odrediti za svaki vremenski korak.

$$F = h^{k+1} - h^k - \frac{Q_0^k - Q_p^k - Q_1^k - Q_2^k}{A^k} \cdot (1 - \vartheta) \cdot \Delta t - \frac{Q_0^{k+1} - Q_p^{k+1} - Q_1^{k+1} - Q_2^{k+1}}{A^{k+1}} \cdot \vartheta \cdot \Delta t = 0 \quad (13)$$

$$Q_1^{k+1} = \frac{1}{\sqrt{\xi_u + \lambda^{k+1} \cdot \frac{L_1}{D_1} + \alpha}} \sqrt{2g \cdot (h^{k+1} - z_1)} \cdot D_1^2 \frac{\pi}{4} \cdot \qquad (14)$$

$$Q_2^{k+1} = \frac{1}{\sqrt{\xi_u + \lambda^{k+1} \cdot \frac{L_2}{D_2} + \alpha}} \sqrt{2g \cdot (h^{k+1} - z_2)} \cdot D_2^2 \frac{\pi}{4} \cdot \qquad (15)$$

Ako je $h > z_p$, $\quad Q_p^{k+1} = m \cdot B \cdot \sqrt{2g} \cdot (h^{k+1} - z_p)^{3/2} \qquad (16)$

Ako je $h < z_p$, $\quad Q_p = 0.0 \qquad (17)$

Ako je $h=z_p$, $Q_p = 0.0$ (18)

Derivacija funkcije F po h^{k+1} je:

$$\frac{\delta F}{\delta h^{k+1}} = 1 + \frac{\vartheta \cdot \Delta t}{A_1^{k+1}} \cdot \left(\frac{\delta Q_p^{k+1}}{\delta h^{k+1}} + \frac{dQ_1^{k+1}}{dh^{k+1}} + \frac{dQ_2^{k+1}}{dh^{k+1}} \right) \qquad (19)$$

$$\frac{\delta Q_1^{k+1}}{\delta h^{k+1}} = \frac{1}{\sqrt{\xi_u + \lambda_1 \cdot \frac{L_1}{D_1} + \alpha}} \sqrt{2g} \cdot D_1^2 \cdot \frac{\pi}{4} \cdot \frac{1}{2 \cdot \sqrt{(h^{k+1} - z_1)}} \qquad (20)$$

$$\frac{\delta Q_2^{k+1}}{\delta h^{k+1}} = \frac{1}{\sqrt{\xi_u + \lambda_2 \cdot \frac{L_2}{D_2} + \alpha}} \sqrt{2g} \cdot D_2^2 \cdot \frac{\pi}{4} \cdot \frac{1}{2 \cdot \sqrt{(h^{k+1} - z_2)}} \qquad (21)$$

Ako je $h^{k+1} > z_p$, $\frac{dQ_p^{k+1}}{dh^{k+1}} = m \cdot B_1 \cdot \sqrt{2g} \cdot \frac{3}{2} \cdot \left(h^{k+1} - z_P\right)^{1/2}$ (22)

Ako je $h^{k+1} = z_p$, , $\frac{dQ_p^{k+1}}{dh^{k+1}} = 0.0$ (23)

Ako je $h^{k+1} < z_p$, , $\frac{dQ_p^{k+1}}{dh^{k+1}} = 0.0$ (24)

$h^{k+1,n} = h^{k+1,s} + \Delta h^{k+1}$ (25)

$h^{k+1,n} = h^{k+1} - \frac{F}{\frac{dF}{dh^{k+1}}}$ (26)

Postupak se ponavlja sve dok prirast ($-\frac{F}{\frac{dF}{dh^{k+1}}}$) po apsolutnoj vrijednosti ne bude manji od zadane točnosti.

Kad se to postigne, ide se na novi vremenski interval.

2.2. Rezultati proračuna vodostaja u vodospremi

Rješavanjem nelinearne jednadžbe opisane u točki 3.1. dobiveni su rezultati, a rješenje je provedeno u programu "Microsoft Excel" na način da su numeričkom integracijom mješovitim postupkom dobiveni podaci o razini vode u vodospremniku, protoku kroz cijevi, te preljevnom protoku, u ovisnosti o vremenu za različite širine preljevnog praga.
U ovom slučaju za širine:

$B_1 = 2{,}2$ (m)
$B_2 = 3{,}0$ (m)
$B_3 = 4{,}5$ (m)

3. GRAFIČKI PRIKAZ REZULTATA

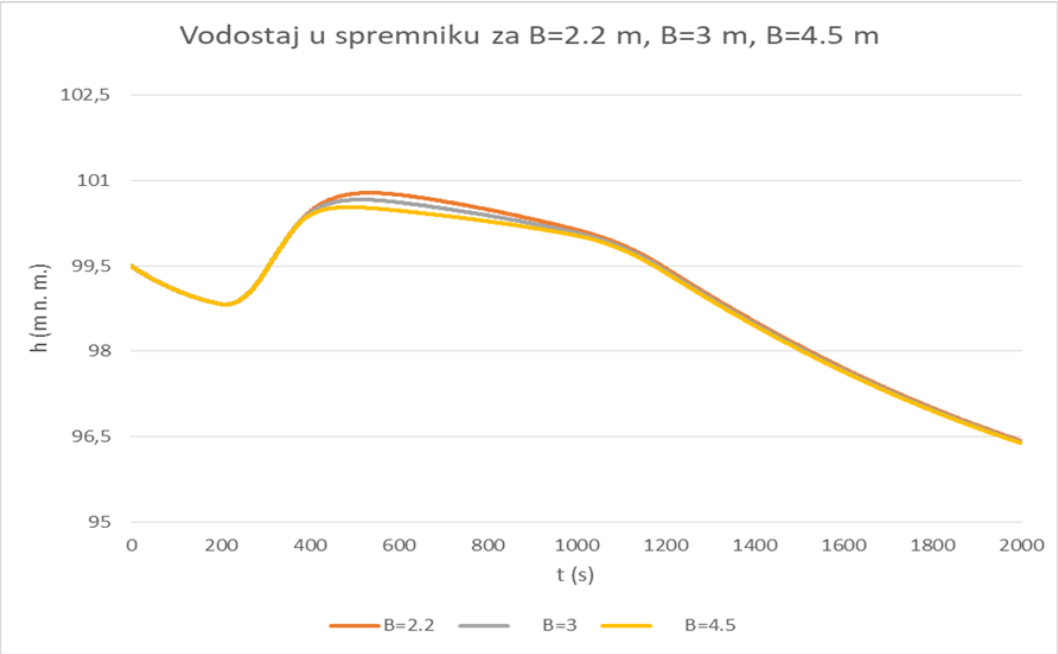

3.1.

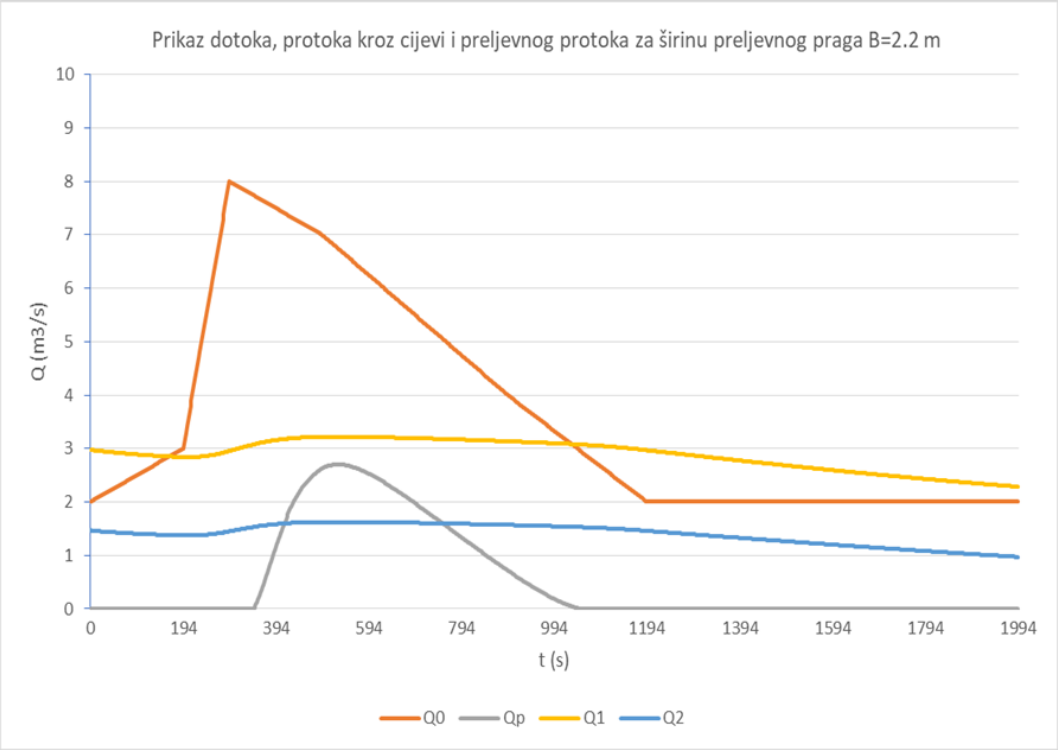

Prikaz vodostaja u spremniku za sve širine preljevnog praga

3.2.

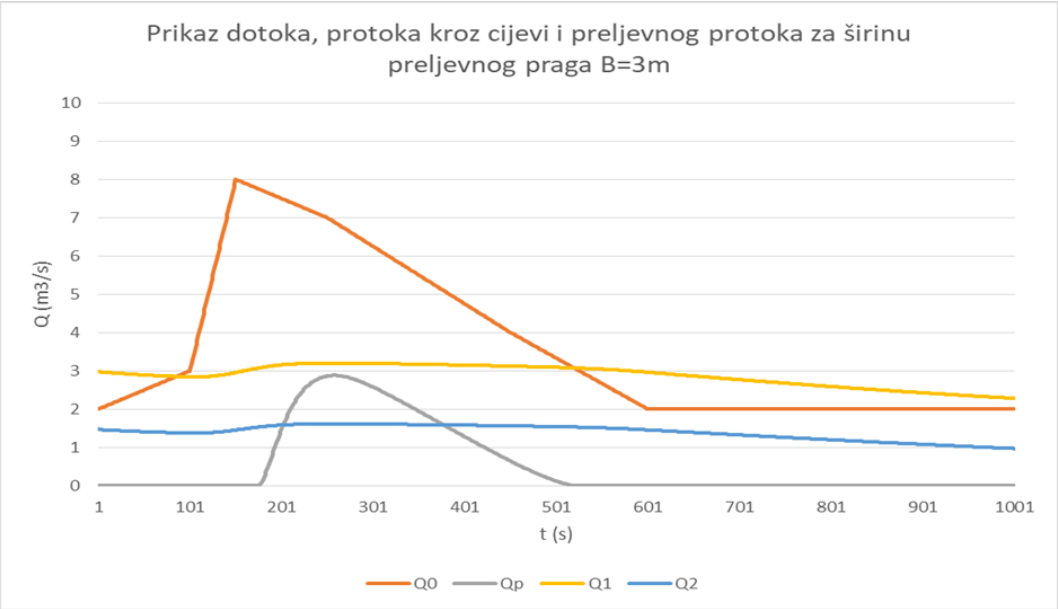

Dotok Q0, protok Q1 i Q2, te preljevni protok Qp za B=2.2 m u funkciji vremena t

3.3.

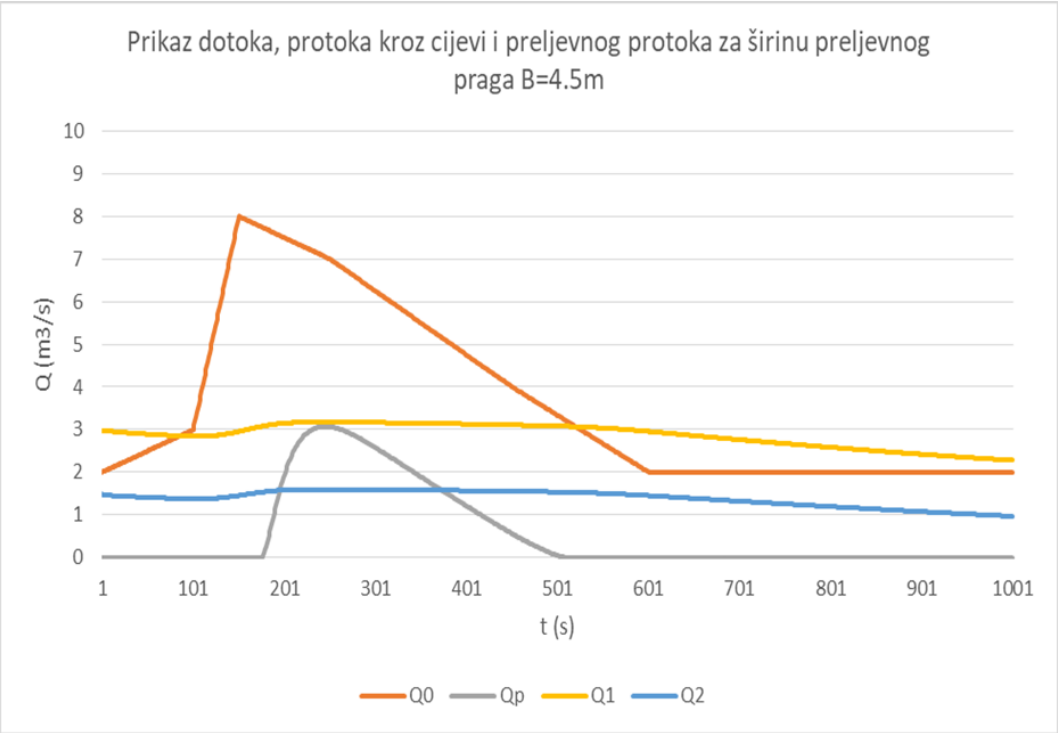

Dotok Q0, protok Q1 i Q2, te preljevni protok Qp za B=3 m u funkciji vremena t

3.4.

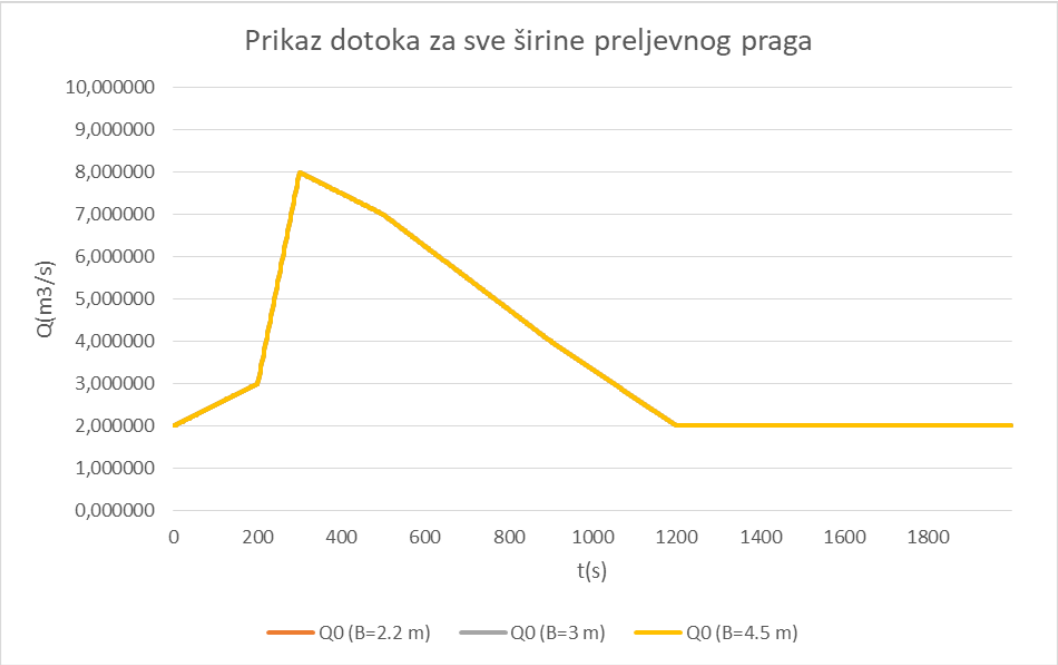

Dotok Q0, protok Q1 i Q2, te preljevni protok Qp za B=4,5 m u funkciji vremena t

3.5.

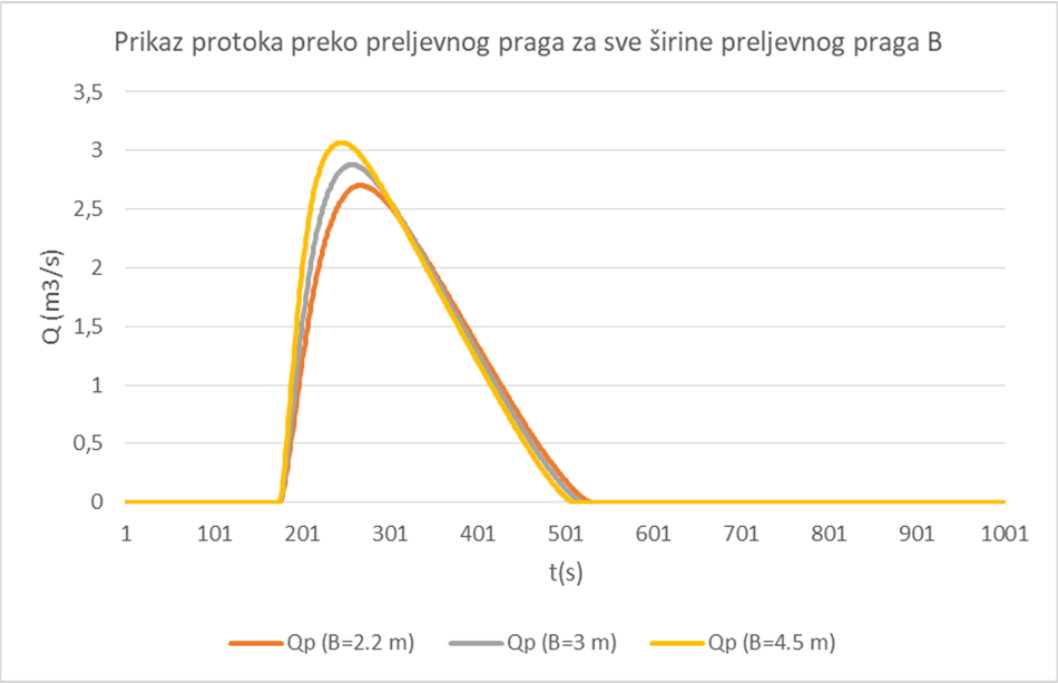

Prikaz dotoka za sve širine preljevnog praga

3.6. Prikaz protoka preko preljevnog praga za sve širine preljevnog praga B

4. ZAKLJUČAK

Problematika obrađena u ovom radu odnosi se na otvoreni vodospremnik čija je površina varijabilna u ovisnosti o vodostaju. Iz zadanih vrijednosti površine vodospremnika i dotoka, ovisnog o vremenu, napravljen je proračun protoka kroz cijevi i preljevnog protoka za tri različite širine preljevnog praga. U ovom slučaju: B=2.2 (m), B=3.0 (m) i B=4.5 (m).

Promatrajući ponašanje krivulje, iz dijagrama 3.1., zaključujemo da vodostaj vodospremnika dostiže najvišu vrijednost za najmanju širinu preljevnog praga (B=2.2 (m)).

Kod dijagrama 3.2., 3.3. i 3.4., promatramo ponašanje protoka kroz cijevi, te preljevnog protoka, te dolazimo do zaključka da kod protoka kroz cijevi dolazi do manjih odstupanja s obzirom na duljinu preljevnog praga, dok kod preljevnog protoka, širina preljevnog praga uzrokuje veća odstupanja.

Tako u dijagramu 3.6., primjećujemo da trajanje prelijevanja vode najdulje traje kod preljevnog praga širine B=2.2 (m), zatim kod B=3.0 (m), pa tek onda B=4.5 (m).

5. LITERATURA

(1) D. Bojanić: Osnove vodogradnje (Materijali s predavanja)